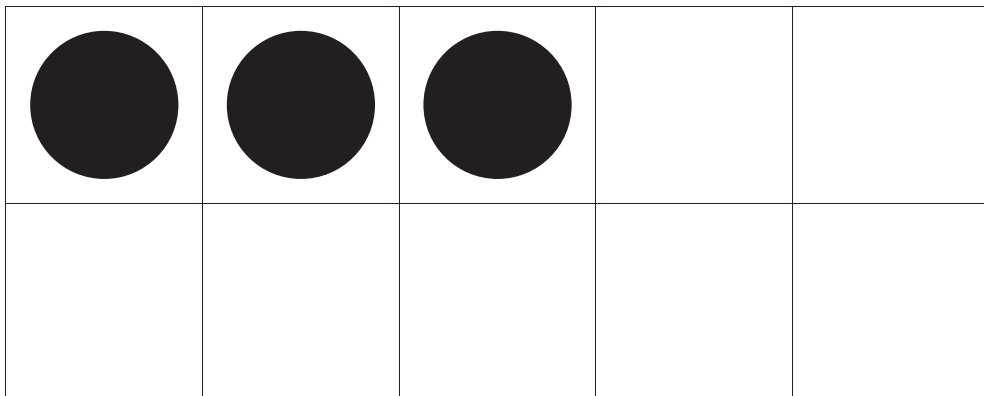
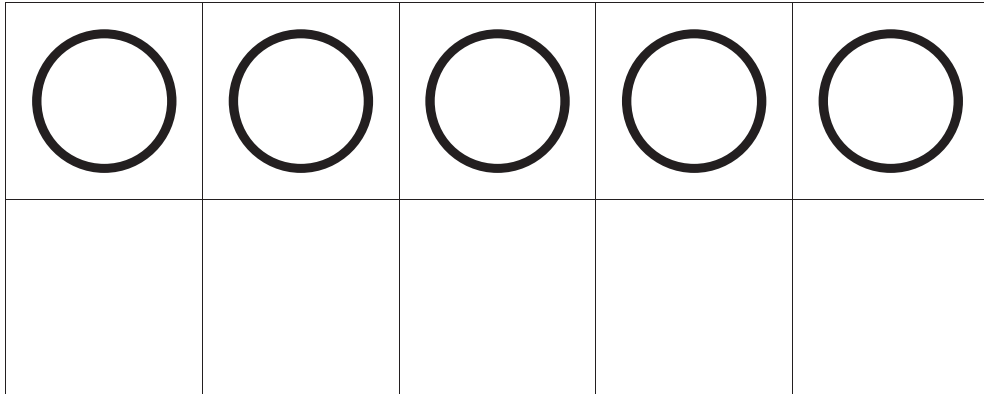


ひきざん
引き算

くろまる かぞ ひ ざん
黒丸を数えて引き算 (STEP3) 答え

くろまる かず かぞ けいさん
黒丸の数を数えながら計算しましょう。


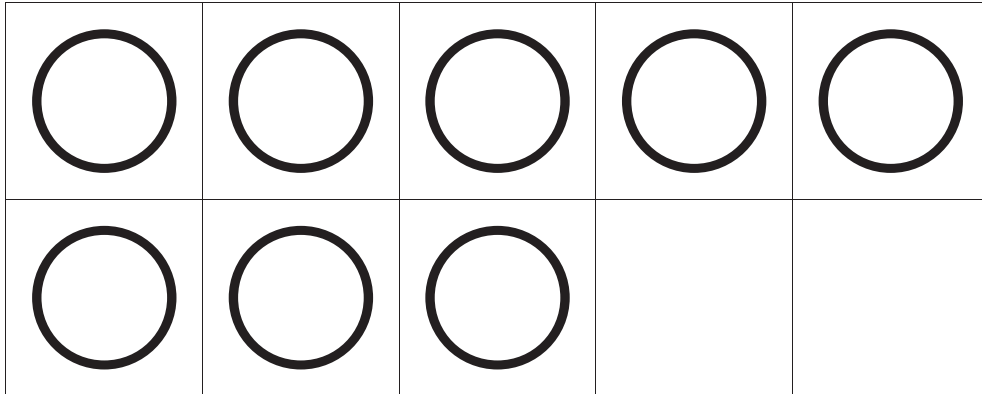


$$5 - 3 = \boxed{2}$$

ひきざん
引き算

くろまる かぞ ひ ざん
黒丸を数えて引き算 (STEP3) **答え**

くろまる かず かぞ けいさん
黒丸の数を数えながら計算しましょう。





$$8 - 4 = 4$$

ひきざん
引き算

くろまる かぞ ひきざん
黒丸を数えて引き算 (STEP3) **答え**

くろまる かず かぞ けいさん
黒丸の数を数えながら計算しましょう。


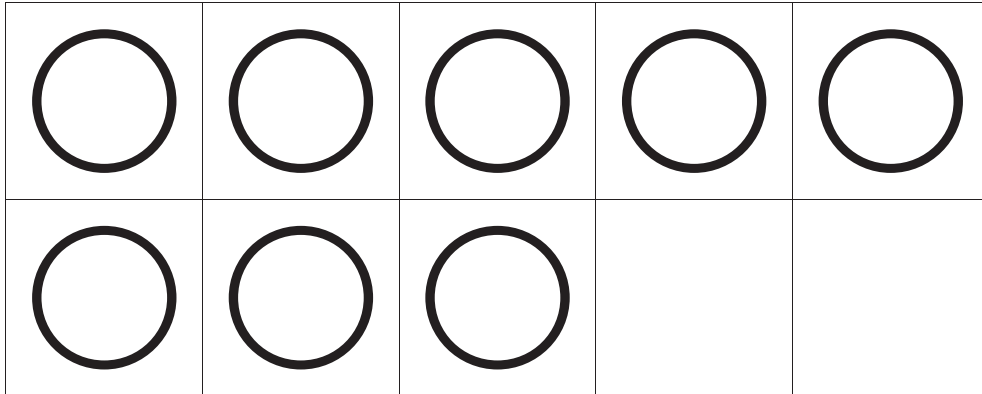


$$9 - 4 = \boxed{5}$$

ひ ざん
引き算

くろまる かぞ ひ ざん
黒丸を数えて引き算 (STEP3) **こた 答え**

くろまる かず かぞ けいさん
黒丸の数を数えながら計算しましょう。





$$8 - 5 = \boxed{3}$$

ひきざん
引き算

くろまる かぞ ひきざん
黒丸を数えて引き算 (STEP3) **答え**

くろまる かず かぞ けいさん
黒丸の数を数えながら計算しましょう。


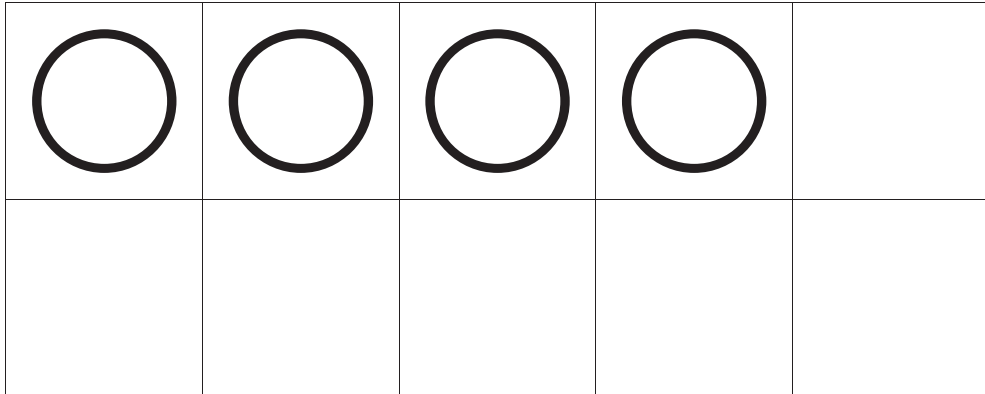


$$9 - 2 = \boxed{7}$$

ひきざん
引き算

くろまる かぞ ひきざん
黒丸を数えて引き算 (STEP3) **答え**

くろまる かず かぞ けいさん
黒丸の数を数えながら計算しましょう。













$$4 - 1 = 3$$

ひきざん
引き算

くろまる かぞ ひきざん
黒丸を数えて引き算 (STEP3) **答え**

くろまる かず かぞ けいさん
黒丸の数を数えながら計算しましょう。


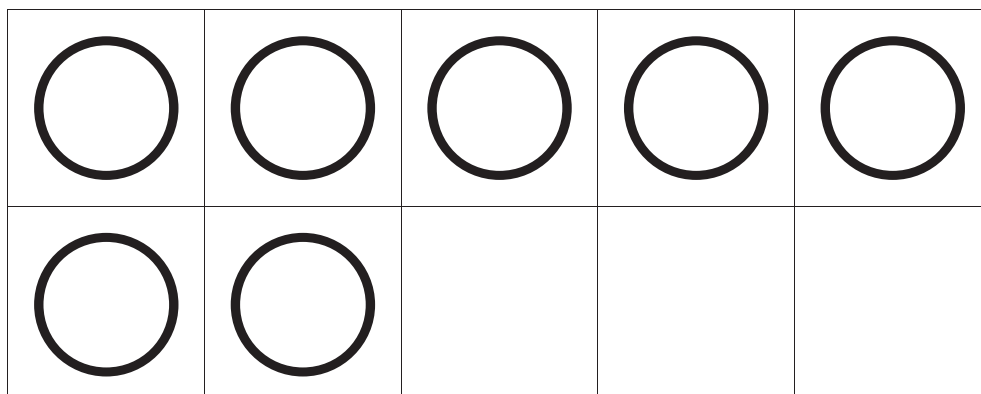
				

$$6 - 4 = \boxed{2}$$

ひきざん
引き算

くろまる かぞ ひ ざん
黒丸を数えて引き算 (STEP3) **答え**

くろまる かず かぞ けいさん
黒丸の数を数えながら計算しましょう。


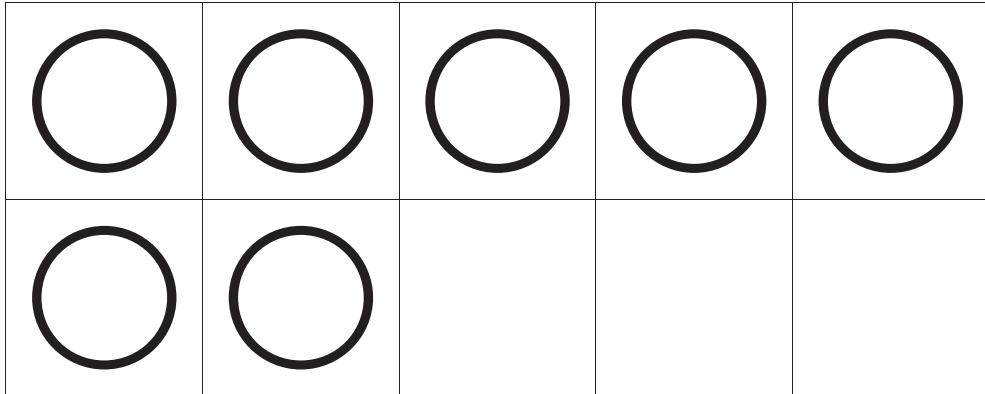


$$7 - 1 = 6$$

ひきざん
引き算

くろまる かぞ ひきざん
黒丸を数えて引き算 (STEP3) **答え**

くろまる かず かぞ けいさん
黒丸の数を数えながら計算しましょう。


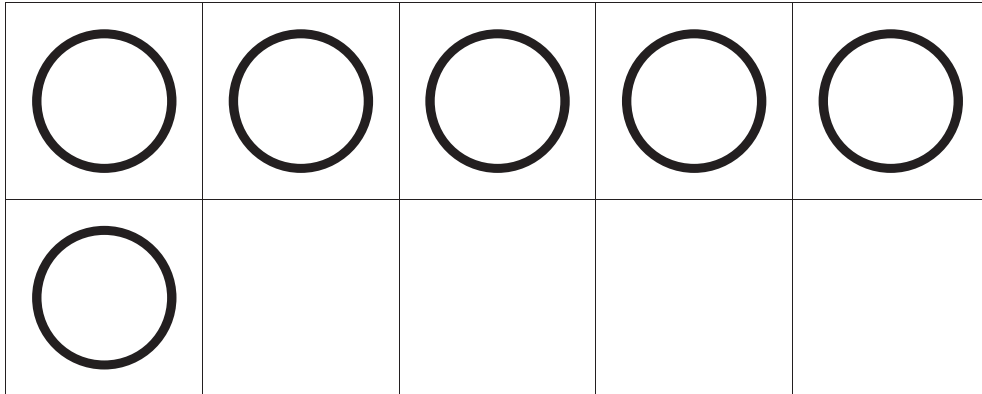


$$7 - 4 = \boxed{3}$$

ひきざん
引き算

くろまる かぞ ひきざん
黒丸を数えて引き算 (STEP3) **答え**

くろまる かず かぞ けいさん
黒丸の数を数えながら計算しましょう。


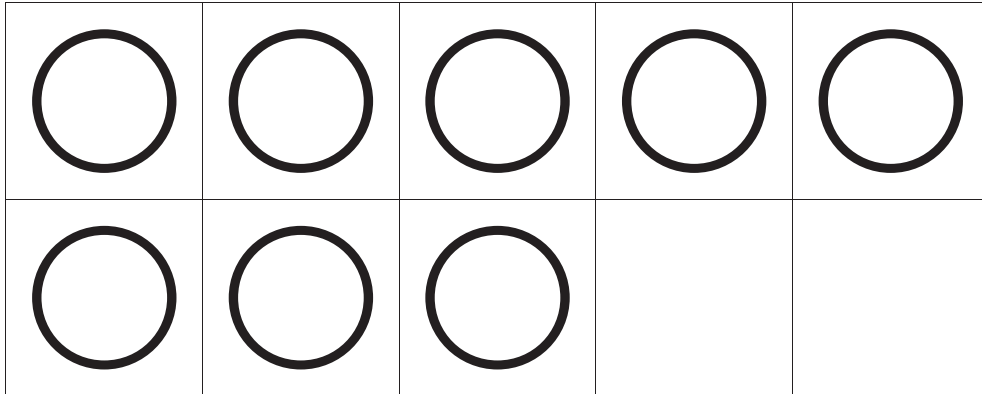


$$6 - 2 = \boxed{4}$$

ひきざん
引き算

くろまる かぞ ひきざん
黒丸を数えて引き算 (STEP3) **答え**

くろまる かず かぞ けいさん
黒丸の数を数えながら計算しましょう。





$$8 - 6 = \boxed{2}$$

ひきざん
引き算

くろまる かぞ ひきざん
黒丸を数えて引き算 (STEP3) **答え**

くろまる かず かぞ けいさん
黒丸の数を数えながら計算しましょう。


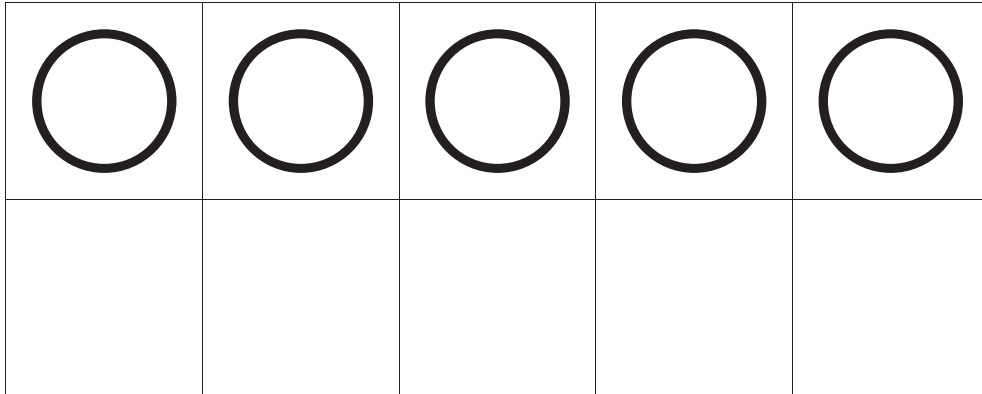


$$9 - 6 = \boxed{3}$$

ひきざん
引き算

くろまる かぞ ひきざん
黒丸を数えて引き算 (STEP3) **答え**

くろまる かず かぞ けいさん
黒丸の数を数えながら計算しましょう。





$$5 - 2 = \boxed{3}$$

ひきざん
引き算

くろまる かぞ ひきざん
黒丸を数えて引き算 (STEP3) **答え**

くろまる かず かぞ けいさん
黒丸の数を数えながら計算しましょう。


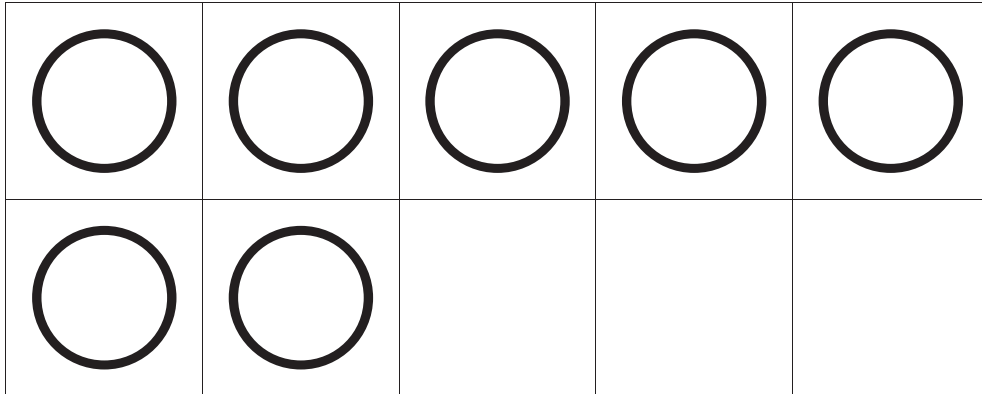


$$9 - 7 = \boxed{2}$$

ひきざん
引き算

くろまる かぞ ひきざん
黒丸を数えて引き算 (STEP3) **答え**

くろまる かず かぞ けいさん
黒丸の数を数えながら計算しましょう。

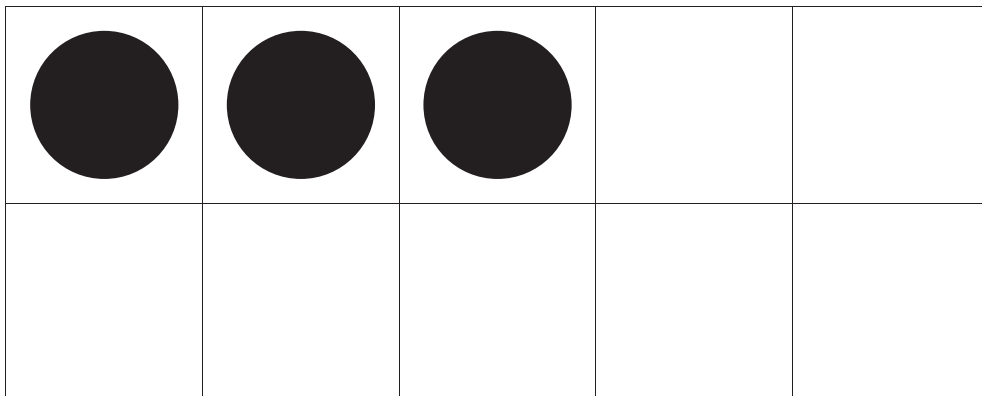
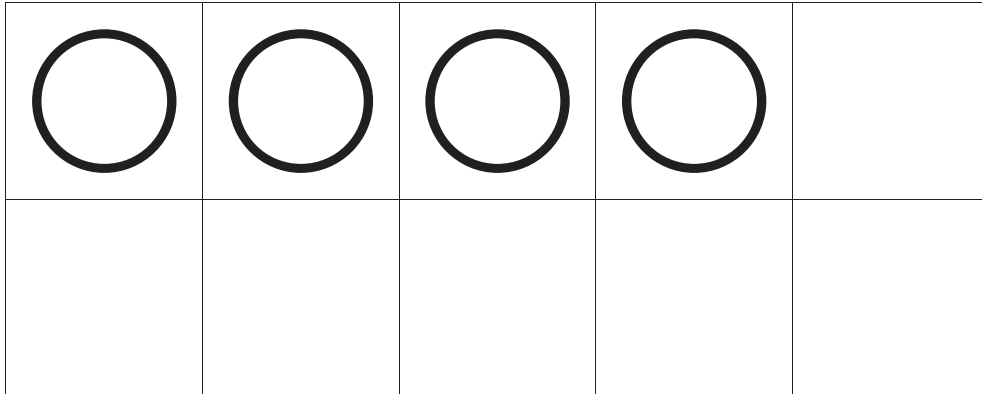


$$7 - 5 = \boxed{2}$$

ひき算
ひき算

くろまる かぞ ひき算 (STEP3) 答え

くろまる かず かぞ けいさん
黒丸の数を数えながら計算しましょう。


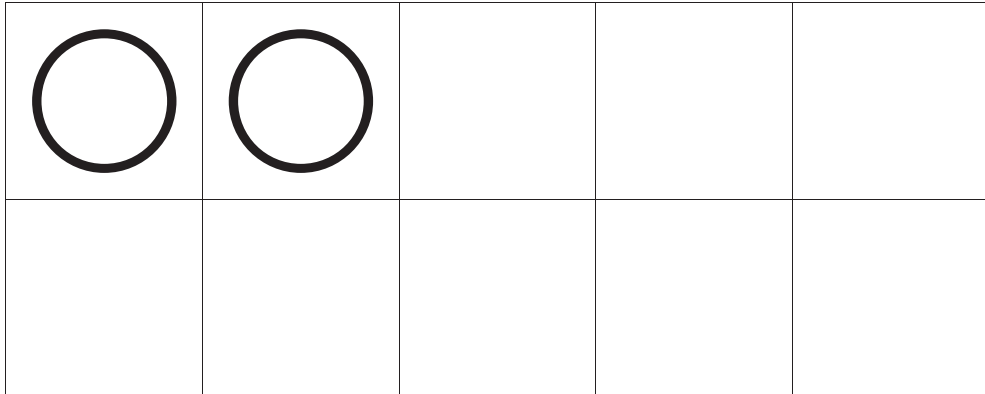


$$4 - 3 = \boxed{1}$$

ひ ざん
引き算

くろまる かぞ ひ ざん
黒丸を数えて引き算 (STEP3) **こた 答え**

くろまる かず かぞ けいさん
黒丸の数を数えながら計算しましょう。










$$2 - 1 = \boxed{1}$$

ひきざん
引き算

くろまる かぞ ひきざん
黒丸を数えて引き算 (STEP3) **答え**

くろまる かず かぞ けいさん
黒丸の数を数えながら計算しましょう。


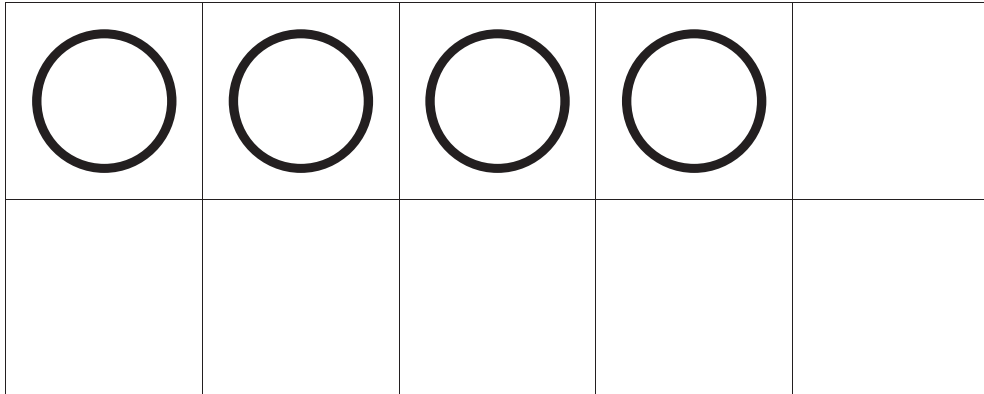
				

$$6 - 1 = 5$$

ひきざん
引き算

くろまる かぞ ひきざん
黒丸を数えて引き算 (STEP3) **こたえ**
答え

くろまる かず かぞ けいさん
黒丸の数を数えながら計算しましょう。

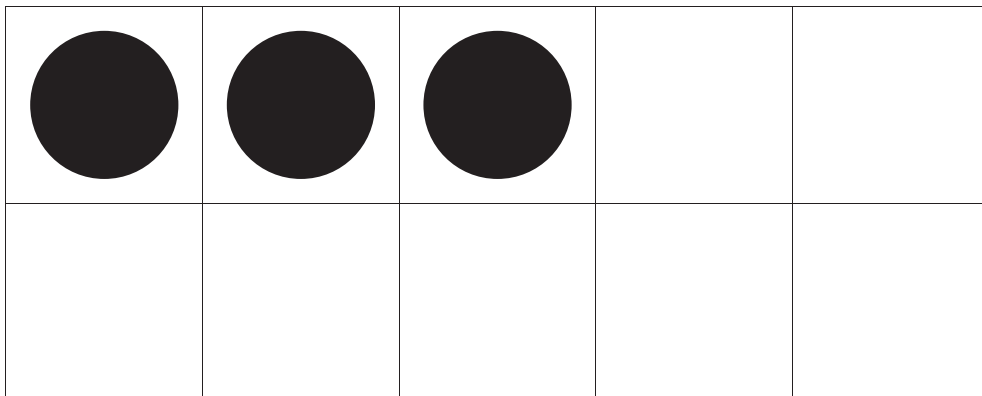
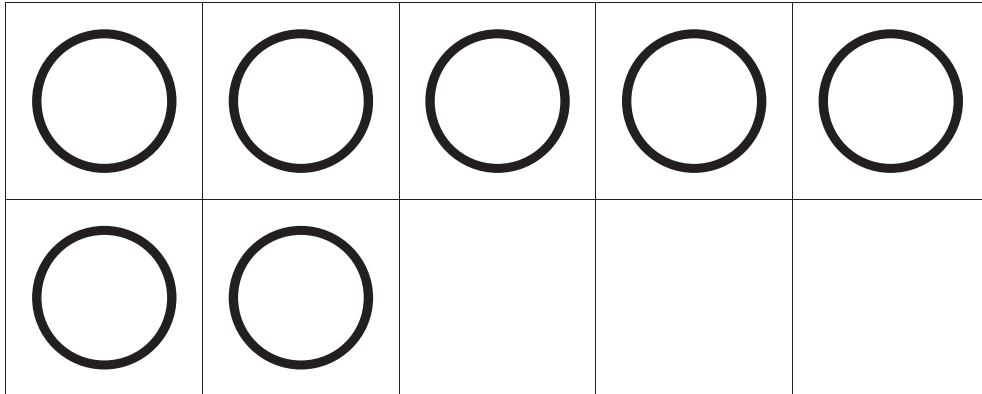


$$4 - 2 = \boxed{2}$$

ひきざん
引き算

くろまる かぞ ひきざん
黒丸を数えて引き算 (STEP3) **答え**

くろまる かず かぞ けいさん
黒丸の数を数えながら計算しましょう。





$$7 - 3 = \boxed{4}$$

ひきざん
引き算

くろまる かぞ ひきざん
黒丸を数えて引き算 (STEP3) **答え**

くろまる かず かぞ けいさん
黒丸の数を数えながら計算しましょう。


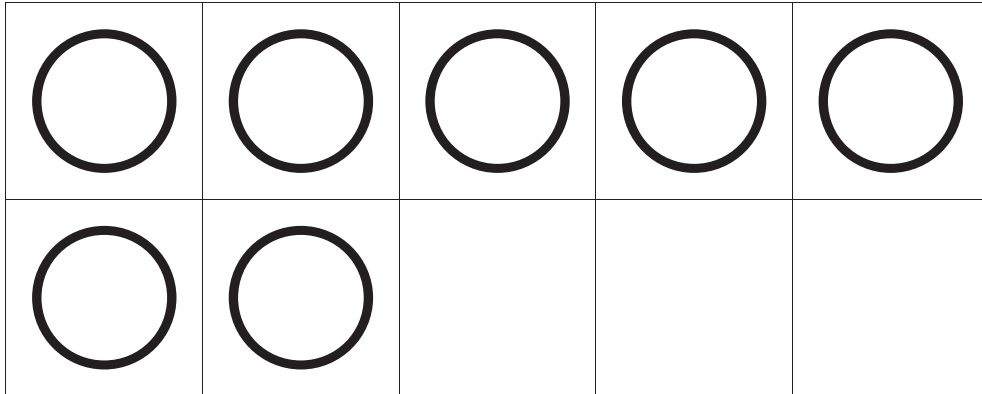


$$9 - 5 = \boxed{4}$$

ひきざん
引き算

くろまる かぞ ひきざん
黒丸を数えて引き算 (STEP3) **答え**

くろまる かず かぞ けいさん
黒丸の数を数えながら計算しましょう。

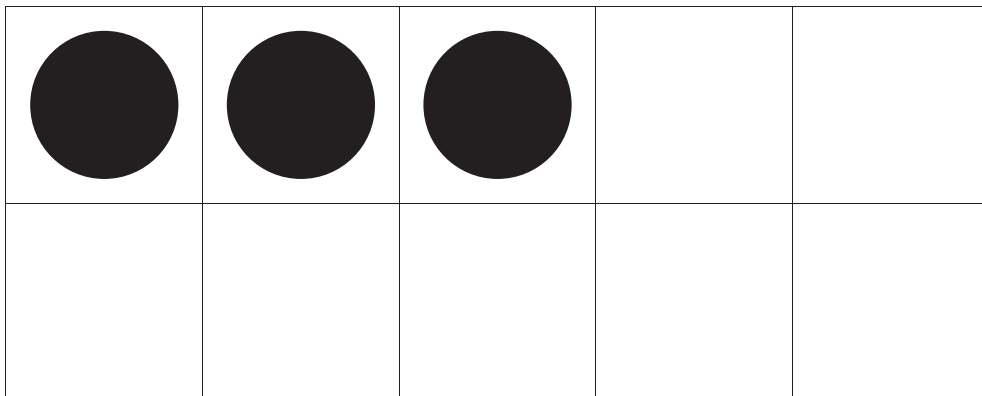
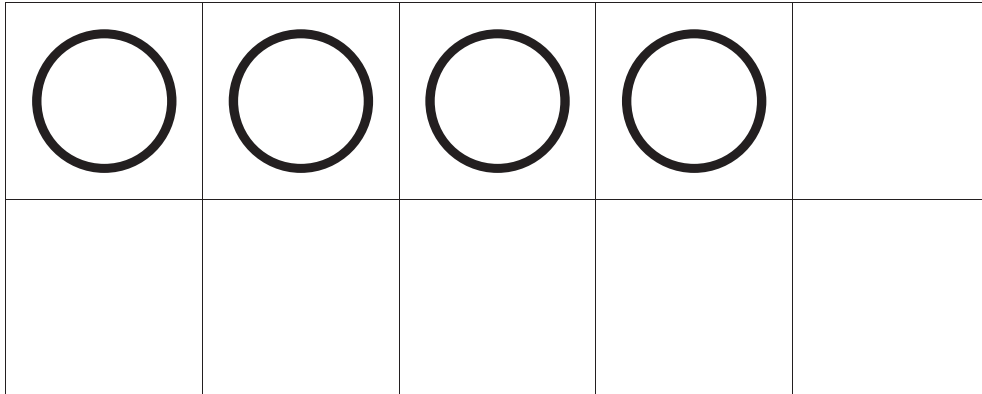


$$7 - 5 = \boxed{2}$$

ひきざん
引き算

くろまる かぞ ひきざん
黒丸を数えて引き算 (STEP3) **答え**

くろまる かず かぞ けいさん
黒丸の数を数えながら計算しましょう。


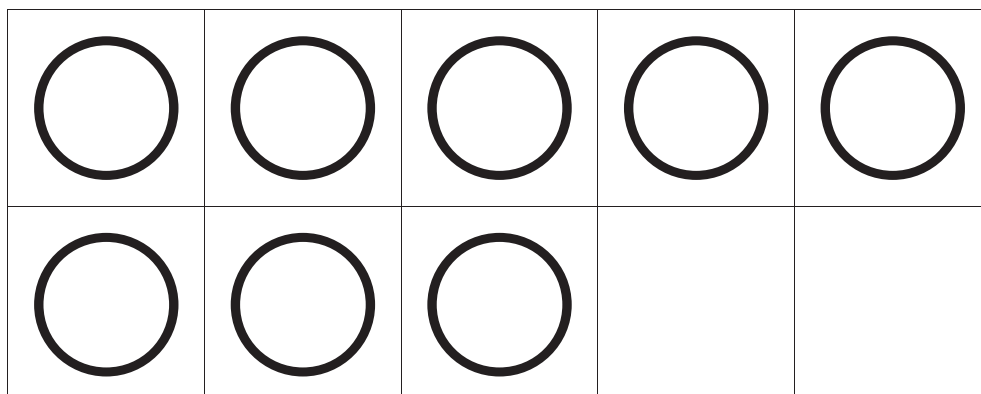


$$4 - 3 = \boxed{1}$$

ひきざん
引き算

くろまる かぞ ひきざん
黒丸を数えて引き算 (STEP3) **答え**

くろまる かず かぞ けいさん
黒丸の数を数えながら計算しましょう。

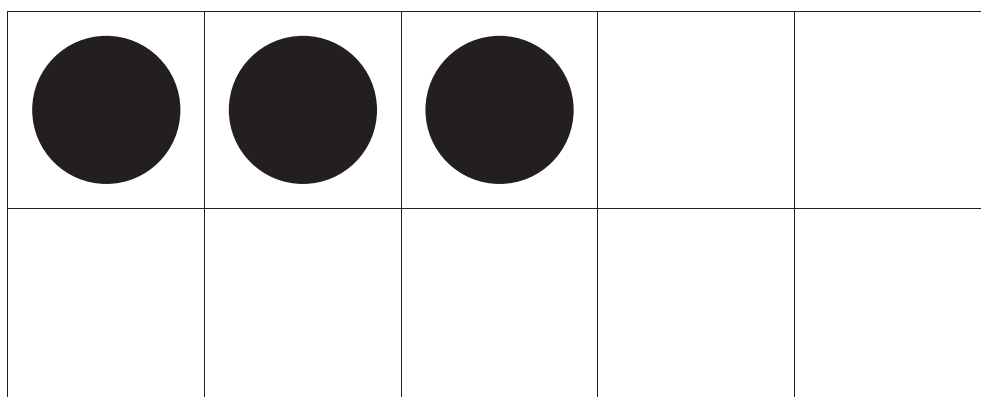
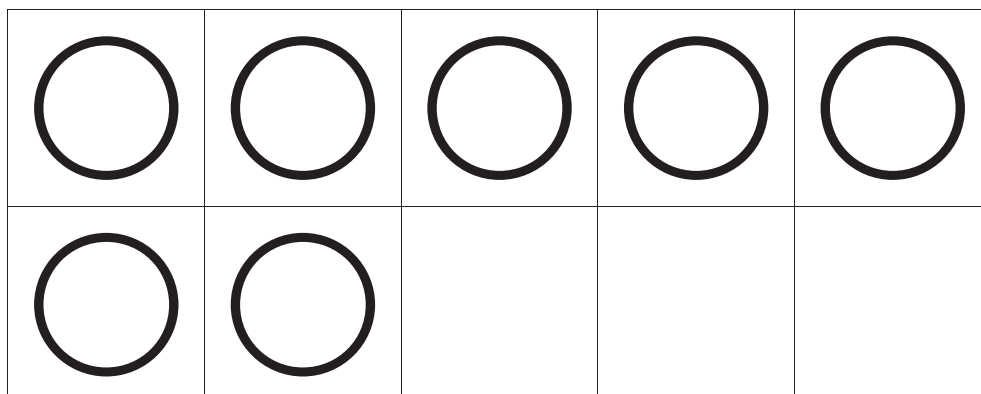


$$8 - 1 = 7$$

ひ ざん
引き算

くろまる かぞ ひ ざん
黒丸を数えて引き算 (STEP3) **こた 答え**

くろまる かず かぞ けいさん
黒丸の数を数えながら計算しましょう。


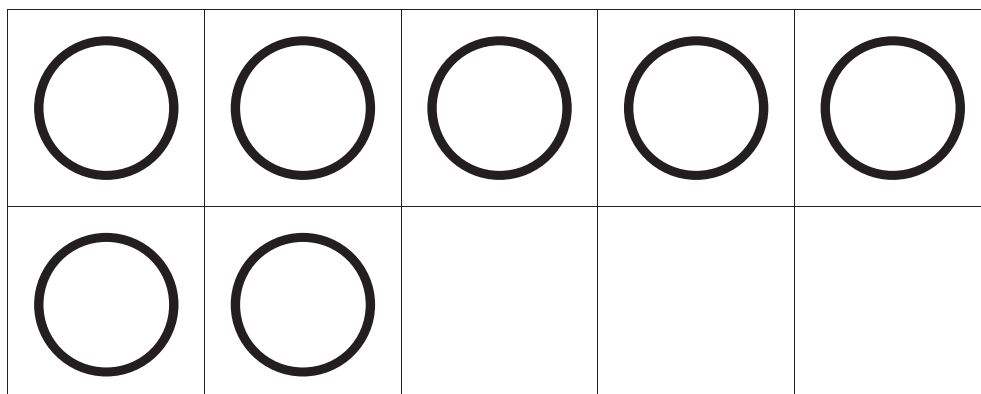


$$7 - 3 = \boxed{4}$$

ひきざん
引き算

くろまる かぞ ひきざん
黒丸を数えて引き算 (STEP3) **答え**

くろまる かず かぞ けいさん
黒丸の数を数えながら計算しましょう。

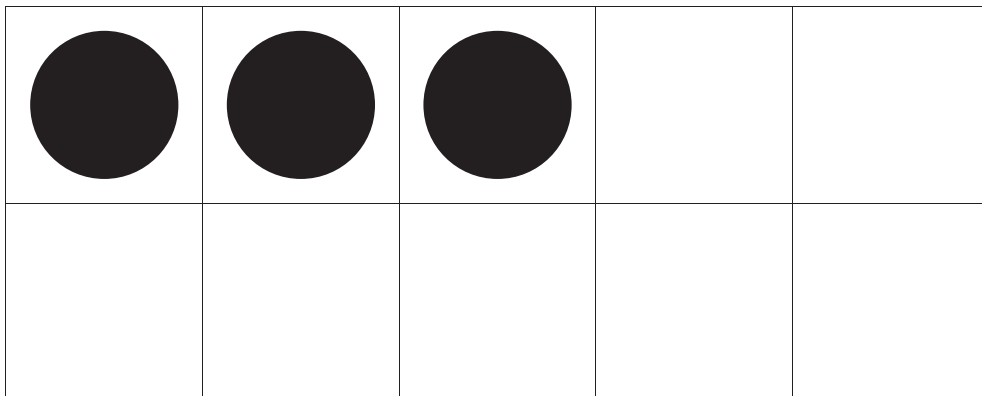
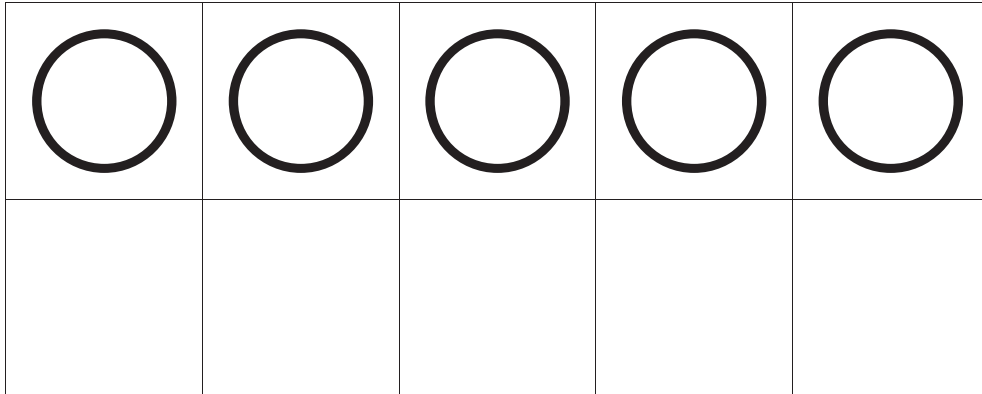


$$7 - 4 = \boxed{3}$$

ひきざん
引き算

くろまる かぞ ひきざん
黒丸を数えて引き算 (STEP3) **答え**

くろまる かず かぞ けいさん
黒丸の数を数えながら計算しましょう。





$$5 - 3 = \boxed{2}$$

ひきざん
引き算

くろまる かぞ ひきざん
黒丸を数えて引き算 (STEP3) **答え**

くろまる かず かぞ けいさん
黒丸の数を数えながら計算しましょう。





$$8 - 5 = \boxed{3}$$

ひきざん
引き算

くろまる かぞ ひきざん
黒丸を数えて引き算 (STEP3) **答え**

くろまる かず かぞ けいさん
黒丸の数を数えながら計算しましょう。

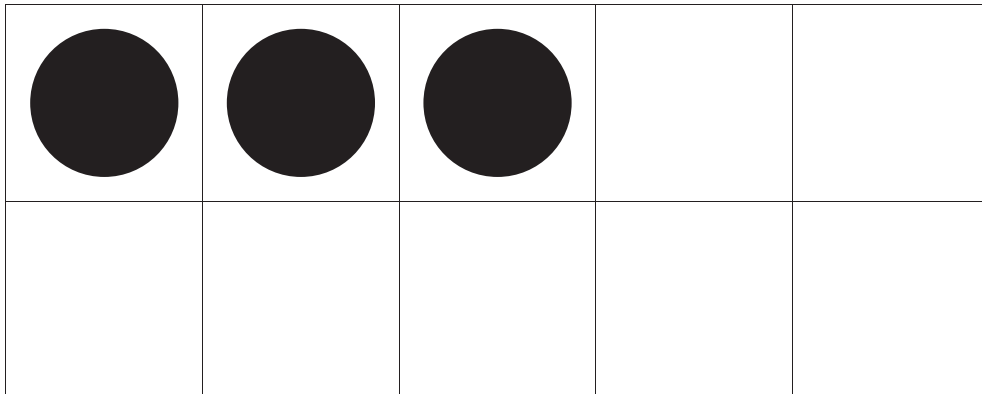
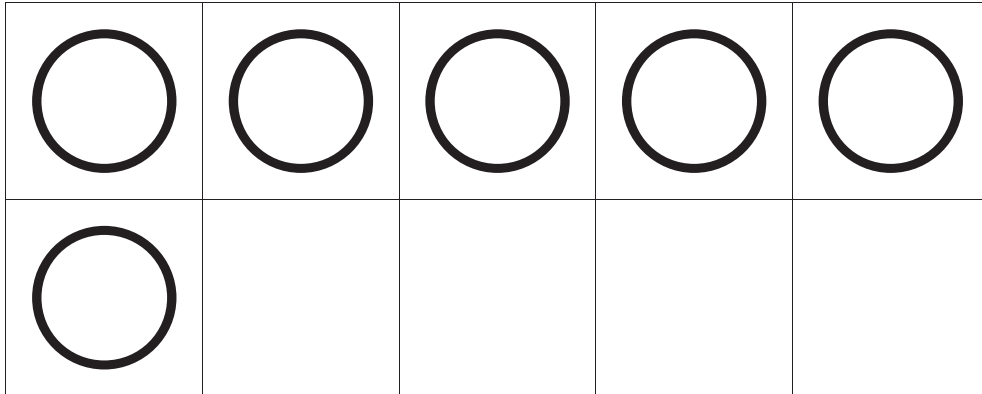


$$9 - 4 = 5$$

ひきざん
引き算

くろまる かぞ ひきざん
黒丸を数えて引き算 (STEP3) **答え**

くろまる かず かぞ けいさん
黒丸の数を数えながら計算しましょう。



$$6 - 3 = \boxed{3}$$