



かず
数

くろまる かぞ た ざん
黒丸を数えて足し算 (STEP4) **答え**

くろまる かず かぞ けいさん
黒丸の数を数えながら計算しましょう。


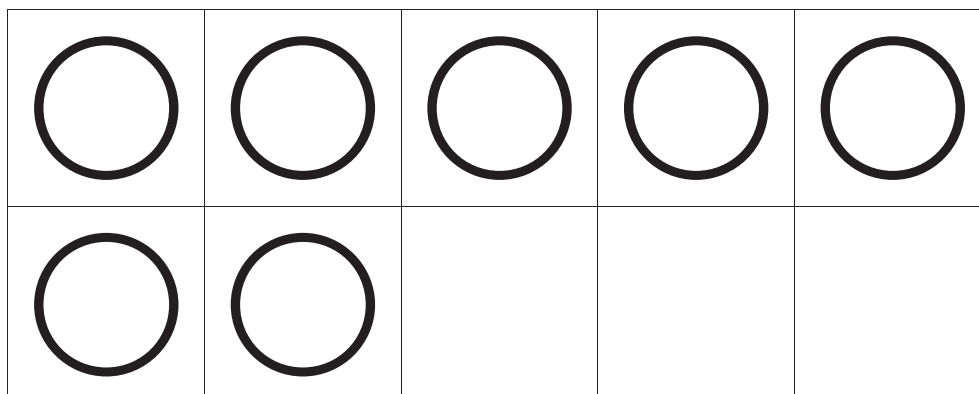


$$10 + 8 = 18$$

かず
数

くろまる かぞ た ざん
黒丸を数えて足し算 (STEP4) **答え**

くろまる かず かぞ けいさん
黒丸の数を数えながら計算しましょう。


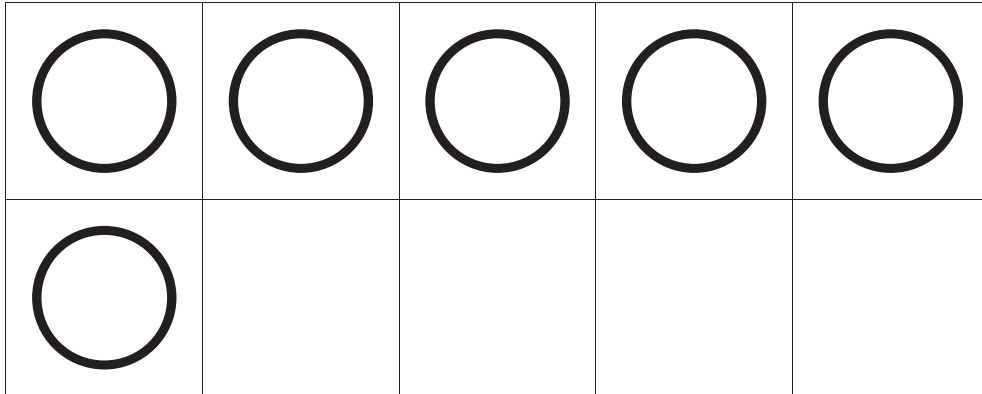


$$7 + 8 = \boxed{15}$$

かず
数

くろまる かぞ た ざん
黒丸を数えて足し算 (STEP4) **こた 答え**

くろまる かず かぞ けいさん
黒丸の数を数えながら計算しましょう。





$$6 + 9 = \boxed{15}$$

かず
数

くろまる かぞ た ざん
黒丸を数えて足し算 (STEP4) **こた 答え**

くろまる かず かぞ けいさん
黒丸の数を数えながら計算しましょう。


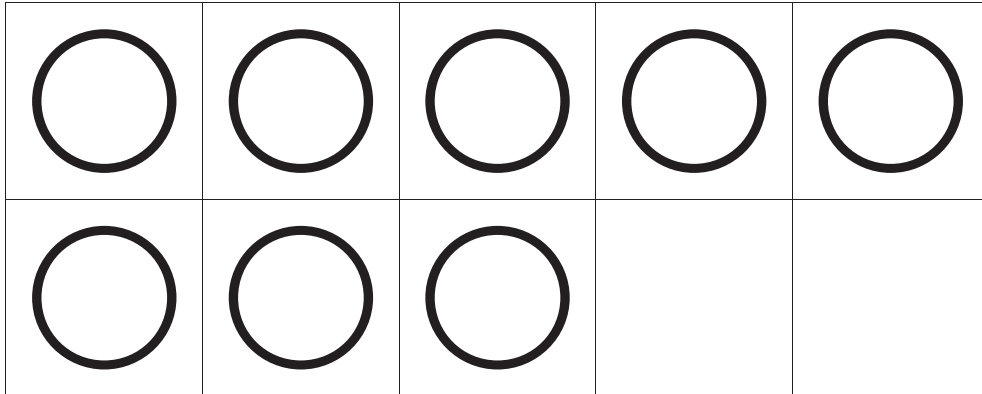


$$9 + 7 = 16$$

かず
数

くろまる かぞ た ざん
黒丸を数えて足し算 (STEP4) **こた 答え**

くろまる かず かぞ けいさん
黒丸の数を数えながら計算しましょう。


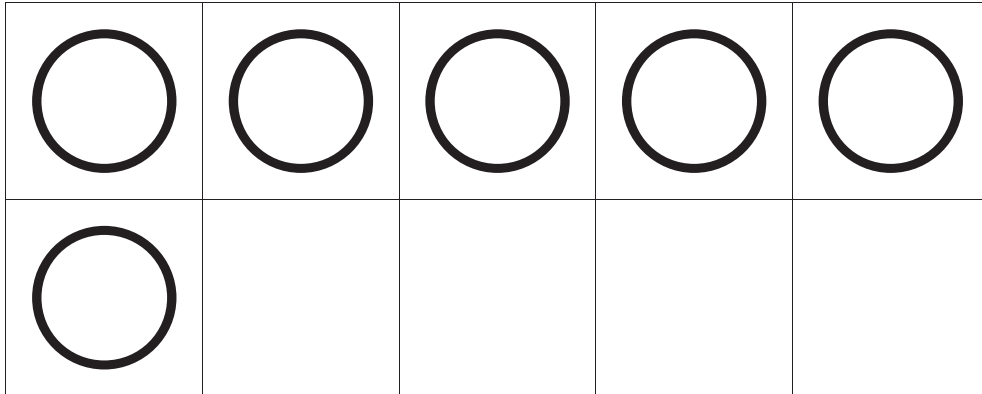


$$8 + 8 = 16$$

かず
数

くろまる かぞ た ざん
黒丸を数えて足し算 (STEP4) **こた 答え**

くろまる かず かぞ けいさん
黒丸の数を数えながら計算しましょう。


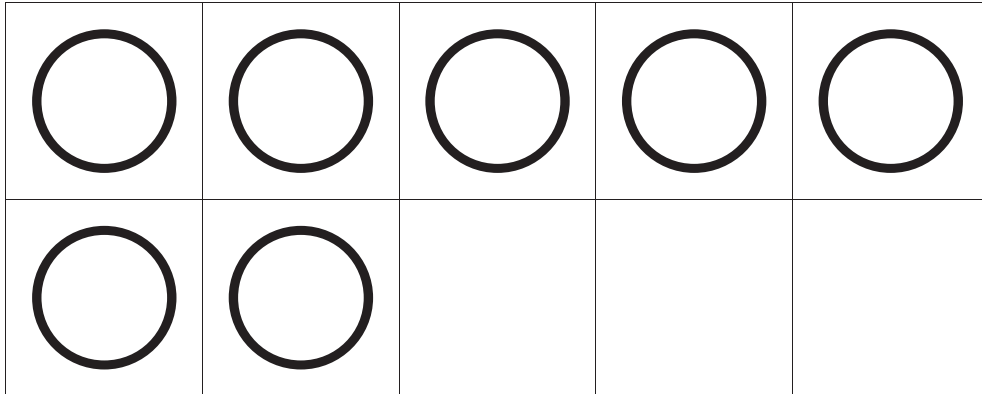


$$6 + 10 = 16$$

かず
数

くろまる かぞ た ざん
黒丸を数えて足し算 (STEP4) 答え

くろまる かず かぞ けいさん
黒丸の数を数えながら計算しましょう。


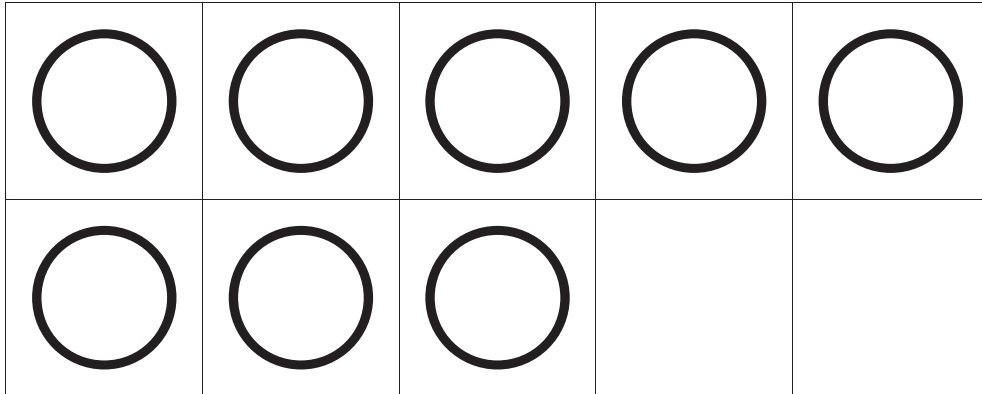


$$7 + 6 = 13$$

かず
数

くろまる かぞ た ざん
黒丸を数えて足し算 (STEP4) **こた 答え**

くろまる かず かぞ けいさん
黒丸の数を数えながら計算しましょう。





$$8 + 9 = \boxed{17}$$

かず
数

くろまる かぞ た ざん
黒丸を数えて足し算 (STEP4) **答え**

くろまる かず かぞ けいさん
黒丸の数を数えながら計算しましょう。
















$$9 + 5 = \boxed{14}$$

かず
数

くろまる かぞ た ざん
黒丸を数えて足し算 (STEP4) **こた 答え**

くろまる かず かぞ けいさん
黒丸の数を数えながら計算しましょう。



				
				

$$6 + 7 = \boxed{13}$$

かず
数

くろまる かぞ た ざん
黒丸を数えて足し算 (STEP4) **こた 答え**

くろまる かず かぞ けいさん
黒丸の数を数えながら計算しましょう。





$$6 + 6 = 12$$

かず
数

くろまる かぞ た ざん
黒丸を数えて足し算 (STEP4) **こた 答え**

くろまる かず かぞ けいさん
黒丸の数を数えながら計算しましょう。



$$10 + 10 = 20$$