月　　日

かず
数

黒丸を数えて数を書く（STEP5）

黒丸の数を数えて その数を書きましょう。

問1

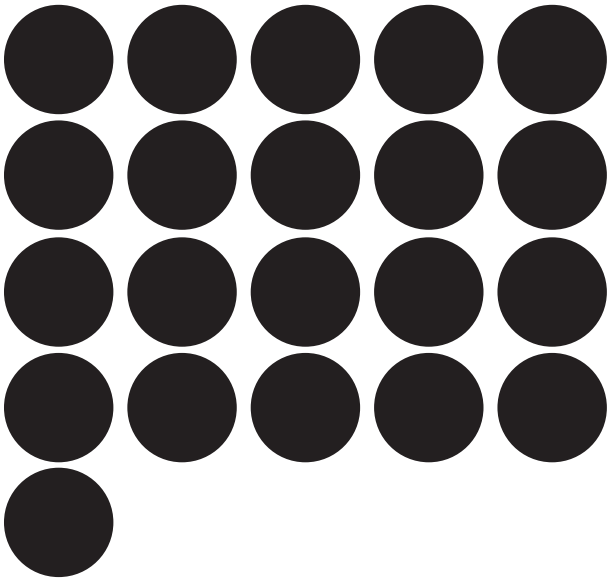

問2

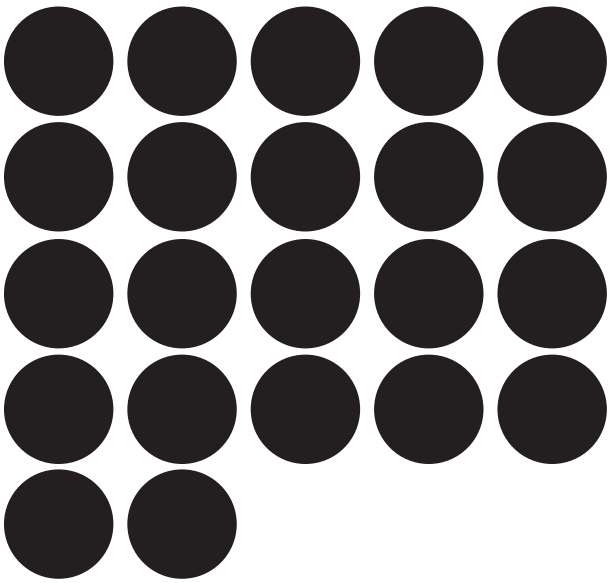

かず
数

黒丸を数えて数を書く（STEP5）

黒丸の数を数えて その数を書きましょう。

問1

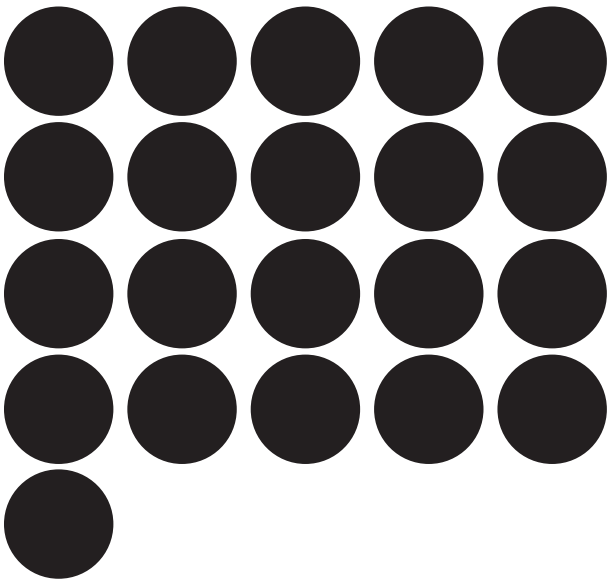

問2

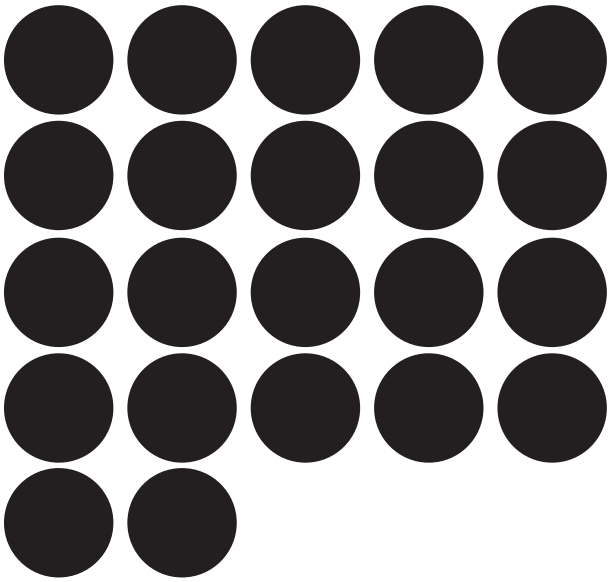

かず
数

黒丸を数えて数を書く（STEP5）

黒丸の数を数えて その数を書きましょう。

問1

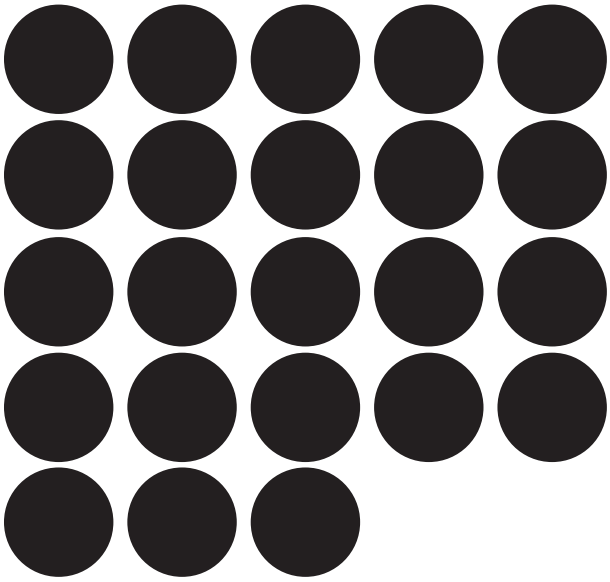

問2

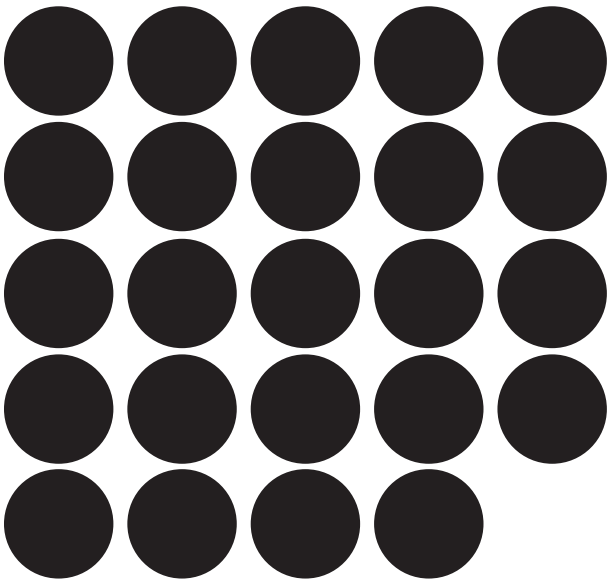

かず
数

黒丸を数えて数を書く（STEP5）

黒丸の数を数えて その数を書きましょう。

問1

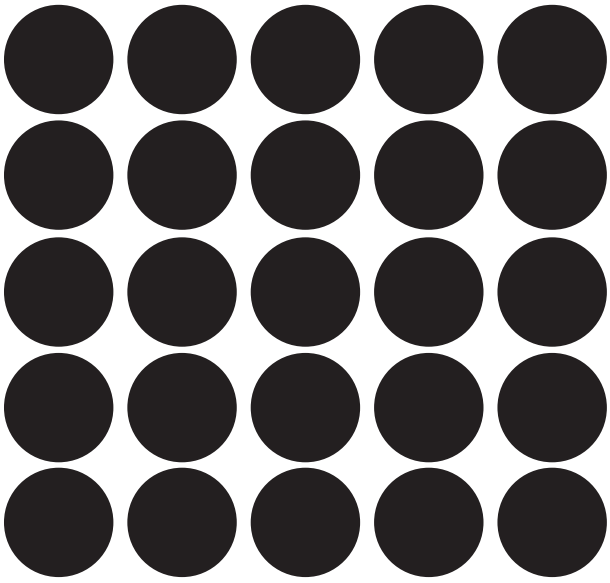

問2

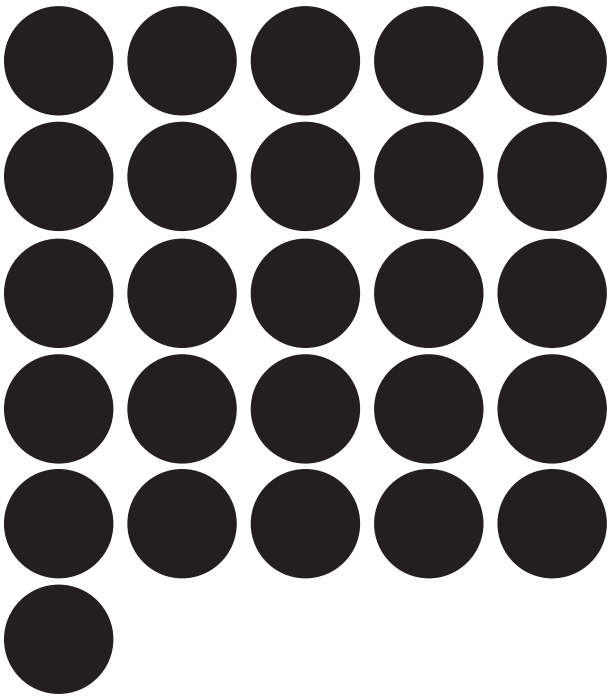

かず
数

黒丸を数えて数を書く（STEP5）

黒丸の数を数えて その数を書きましょう。

問1

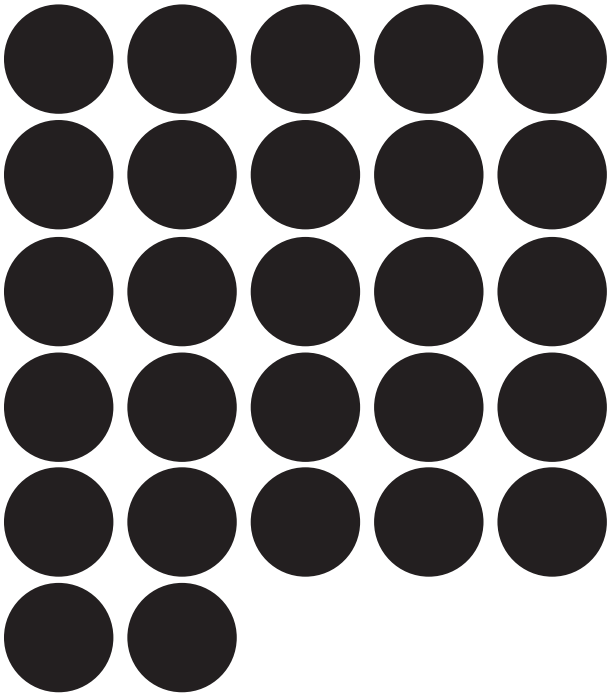

問2

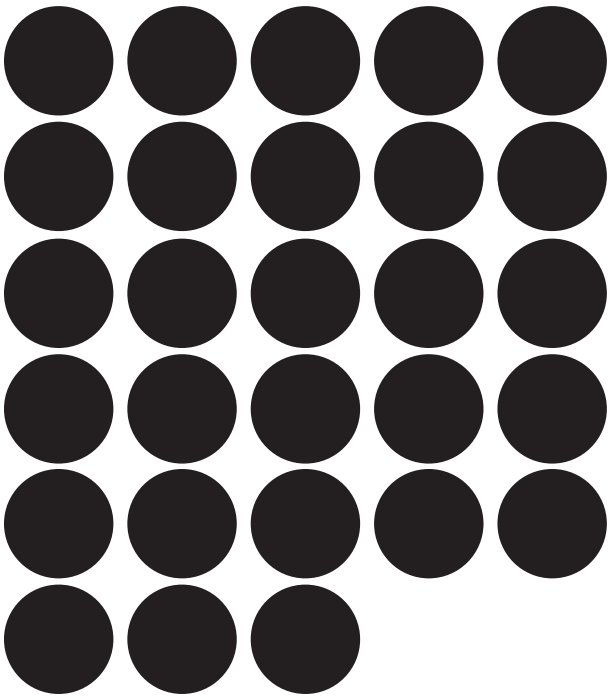

かず
数

黒丸を数えて数を書く（STEP5）

黒丸の数を数えて その数を書きましょう。

問1

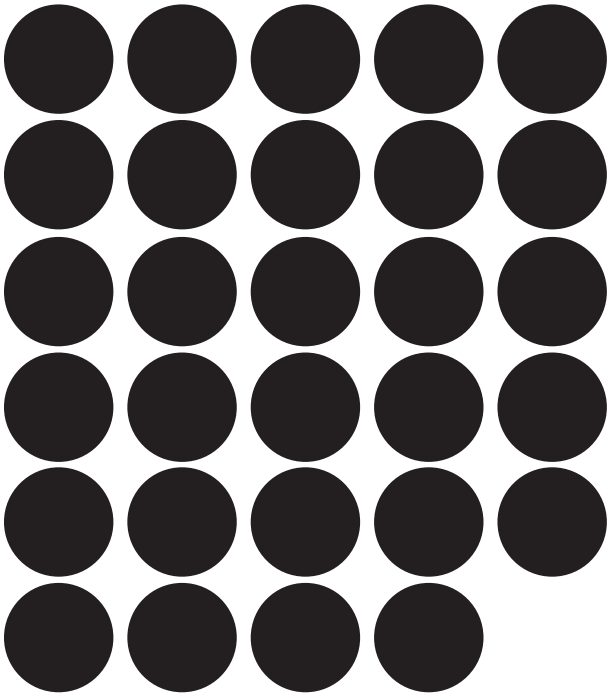

問2

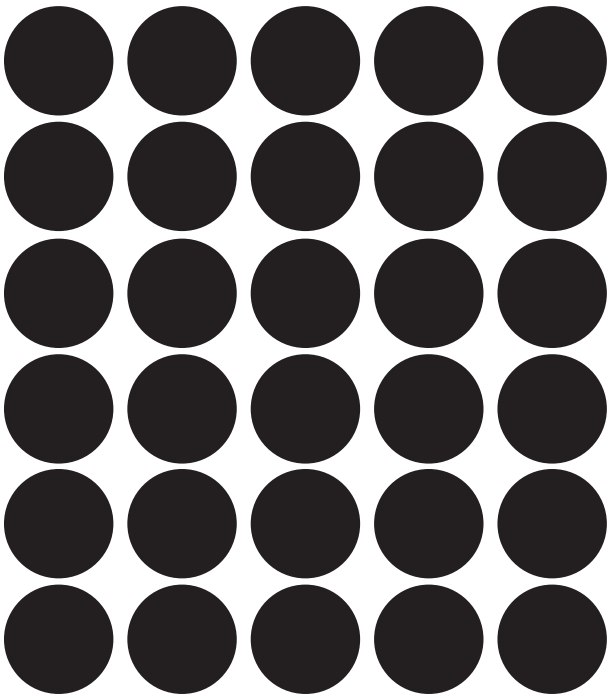